Проект

Единый государственный экзамен по ИСТОРИИ

Демонстрационный вариант
контрольных измерительных материалов единого государственного экзамена 2016 года по истории

подготовлен Федеральным государственным бюджетным научным учреждением

«ФЕДЕРАЛЬНЫЙ ИНСТИТУТ ПЕДАГОГИЧЕСКИХ ИЗМЕРЕНИЙ»

© 2016 Федеральная служба по надзору в сфере образования и науки Российской Федерации

Единый государственный экзамен по ИСТОРИИ

Пояснения к демонстрационному варианту контрольных измерительных материалов единого государственного экзамена 2016 года по ИСТОРИИ

При ознакомлении с демонстрационным вариантом контрольных измерительных материалов ЕГЭ 2016 г. следует иметь в виду, что задания, включённые в него, не отражают всех вопросов содержания, которые будут проверяться с помощью вариантов КИМ в 2016 г. Полный перечень вопросов, которые могут контролироваться на едином государственном экзамене 2016 г., приведён в кодификаторе элементов содержания и требований к уровню подготовки выпускников образовательных организаций для проведения единого государственного экзамена 2016 г. по истории.

Назначение демонстрационного варианта заключается в том, чтобы дать возможность любому участнику ЕГЭ и широкой общественности составить представление о структуре будущих КИМ, количестве заданий, об их форме и уровне сложности. Приведённые критерии оценки выполнения заданий с развёрнутым ответом, включённые в этот вариант, дают представление о требованиях к полноте и правильности записи развёрнутого ответа.

Эти сведения позволят выпускникам выработать стратегию подготовки к ЕГЭ.

© 2016 Федеральная служба по надзору в сфере образования и науки Российской Федерации

Демонстрационный вариант контрольных измерительных материалов для проведения в 2016 году единого государственного экзамена по ИСТОРИИ

Инструкция по выполнению работы

Экзаменационная работа состоит из двух частей, включающих в себя 25 заданий. Часть 1 содержит 19 заданий, часть 2 содержит 6 заданий.

На выполнение экзаменационной работы по истории отводится 3 часа 55 минут (235 минут).

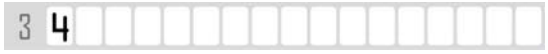

Ответы к заданиям 1–19 записываются по приведённым ниже образцам в виде последовательности цифр, цифры или слова (словосочетания). Ответ запишите в поле ответа в тексте работы, а затем перенесите в бланк ответов № 1.

КИМ Ответ: 4

Бланк

КИМ

А	Б	В	Г
3	1	4	2

Ответ:

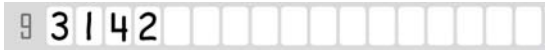

Бланк

Ответ: НИКОЛАЙ ВТОРОЙ.

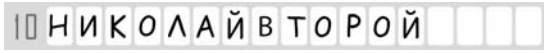

Ответ:

1	3	2	4	5

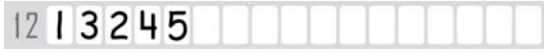

Задания части 2 (20–25) требуют развёрнутого ответа. В бланке ответов № 2 укажите номер задания и запишите ответ к нему.

Все бланки ЕГЭ заполняются яркими чёрными чернилами. Допускается использование гелевой, или капиллярной, или перьевой ручек.

При выполнении заданий можно пользоваться черновиком. Записи в черновике не учитываются при оценивании работы.

Баллы, полученные Вами за выполненные задания, суммируются. Постарайтесь выполнить как можно больше заданий и набрать наибольшее количество баллов.

Желаем успеха!

© 2016 Федеральная служба по надзору в сфере образования и науки Российской Федерации

Часть 1

Ответами к заданиям 1–19 является последовательность цифр, цифра или слово (словосочетание). Сначала укажите ответы в тексте работы, а затем перенесите их в БЛАНК ОТВЕТОВ № 1 справа от номера соответствующего задания, начиная с первой клеточки, без пробелов, запятых и других дополнительных символов. Каждую цифру или букву пишите в отдельной клеточке в соответствии с приведёнными в бланке образцами. Имена российских государей следует писать только буквами (например: НиколайВторой).

1 Расположите в хронологической последовательности исторические события. Запишите цифры, которыми обозначены исторические события, в правильной последовательности в таблицу.

1) Крымская война
2) реформа патриарха Никона
3) падение Византийской империи

Ответ:

2 Установите соответствие между событиями и годами: к каждой позиции первого столбца подберите соответствующую позицию из второго столбца.

СОБЫТИЯ	ГОДЫ
А) первое упоминание Москвы в летописи	1) 988 г.
Б) Карибский кризис	2) 1147 г.
В) Бородинская битва	3) 1662 г.
Г) Медный бунт	4) 1812 г.
	5) 1939 г.
	6) 1962 г.

Запишите в таблицу выбранные цифры под соответствующими буквами.

Ответ:

А	Б	В	Г

© 2016 Федеральная служба по надзору в сфере образования и науки Российской Федерации

3 Ниже приведён список терминов. Все они, за исключением одного, относятся к событиям (явлениям) XIX в.

1) *вольные хлебопашцы*; 2) *министерства*; 3) *декабристы*; 4) *третьеиюньский переворот*; 5) *мировые судьи*; 6) *военные поселения.*

Найдите и запишите порядковый номер термина, относящегося к другому историческому периоду.

Ответ: ☐

4 Запишите термин, о котором идёт речь.
Основная часть территории России, не включённая в опричнину Иваном IV.

Ответ: _____.

5 Установите соответствие между процессами (явлениями, событиями) и фактами, относящимися к этим процессам (явлениям, событиям): к каждой позиции первого столбца подберите соответствующую позицию из второго столбца.

ПРОЦЕССЫ (ЯВЛЕНИЯ, СОБЫТИЯ)	ФАКТЫ
А) формирование и развитие законодательства Древнерусского государства	1) созыв Уложенной комиссии
Б) реформы «Избранной рады»	2) принятие Судебника Ивана III
В) проведение политики «просвещённого абсолютизма» в России	3) созыв первого Земского собора
Г) первые революционные преобразования большевиков	4) принятие Декрета о земле
	5) принятие Русской Правды
	6) создание Временного правительства

Запишите в таблицу выбранные цифры под соответствующими буквами.

Ответ:

А	Б	В	Г

© 2016 Федеральная служба по надзору в сфере образования и науки Российской Федерации

6 Установите соответствие между фрагментами исторических источников и их краткими характеристиками: к каждому фрагменту, обозначенному буквой, подберите по две соответствующие характеристики, обозначенные цифрами.

ФРАГМЕНТЫ ИСТОЧНИКОВ	
А)	«Дворы, между коими заключён Парижский трактат… вместе с прочими государями и державами, им союзными… повелели своим полномочным составить… один главный трактат и присоединить к оному как неотдельные части все прочие положения конгресса. …Герцогство Варшавское, за исключением тех областей и округов, коим в нижеследующих статьях положено иное назначение, навсегда присоединяется к Российской империи. Оно в силу своей конституции будет в неразрывной с Россией связи и во владении его величества императора всероссийского, наследников его и преемников на вечные времена. Его императорское величество предполагает даровать, по своему благоусмотрению, внутреннее устройство сему государству, имеющему состоять под особенным управлением. Его величество сообразно с существующим в рассуждении прочих его титулов обычаем и порядком присовокупит к оным и титул царя (короля) польского».
Б)	«Его королевское величество Свейское уступает сим за себя и своих потомков и наследников свейского престола и королевства Свейского его царскому величеству и его потомкам и наследникам Российского государства в совершенное неприкосновное вечное впадение и собственность в сей войне, чрез его царское величество оружия от короны Свейской завоёванные провинции: Лифляндию, Эстляндию, Ингерманландию и часть Карелии с дистриктом Выборгского лена. …Против того же его царское величество обещает в 4 недели по размене ратификаций о сем мирном трактате или прежде, ежели возможно, его королевскому величеству и короне Свейской возвратить… Великое княжество Финляндское…»

ХАРАКТЕРИСТИКИ

1) Данный договор был подписан в Берлине.
2) По данному договору Россия получила выход к Балтийскому морю.
3) Данный договор был подписан в Вене.
4) Современником подписания данного договора был А.Л. Ордин-Нащокин.
5) Данный договор был подписан по результатам Северной войны.
6) На территории, присоединённой к России по данному договору, в начале 1830-х гг. произошло мощное восстание.

Запишите в таблицу выбранные цифры под соответствующими буквами.

Ответ:

Фрагмент А		Фрагмент Б	

© 2016 Федеральная служба по надзору в сфере образования и науки Российской Федерации

7 Какие три из перечисленных положений относятся к новой экономической политике (1921–1929 гг.)? Запишите в таблицу **цифры**, под которыми они указаны.

1) утверждение частной собственности на землю
2) введение хозрасчёта на государственных предприятиях
3) денационализация тяжёлой промышленности
4) появление кредитно-банковской системы и бирж
5) отмена государственной монополии внешней торговли
6) введение концессий

Ответ:

8 Заполните пропуски в данных предложениях, используя приведённый ниже список пропущенных элементов: для каждого предложения, обозначенного буквой и содержащего пропуск, выберите номер нужного элемента.

А) _____ конференция «Большой тройки» проходила в 1943 г.

Б) Первый таран в ночном воздушном бою произвёл советский лётчик _____, сбивший на подступах к Москве вражеский бомбардировщик.

В) В ходе Курской битвы произошло крупнейшее танковое сражение у _____.

Пропущенные элементы:
1) Ялтинская (Крымская)
2) Н.Ф. Гастелло
3) станция Прохоровка
4) Тегеранская
5) В.В. Талалихин
6) разъезд Дубосеково

Запишите в таблицу выбранные цифры под соответствующими буквами.

Ответ:

А	Б	В

© 2016 Федеральная служба по надзору в сфере образования и науки Российской Федерации

9 Установите соответствие между событиями и участниками этих событий: к каждой позиции первого столбца подберите соответствующую позицию из второго столбца.

СОБЫТИЯ	УЧАСТНИКИ
А) Ледовое побоище	1) А.А. Брусилов
Б) Ливонская война	2) Андрей Боголюбский
В) Полтавская битва	3) А.М. Курбский
Г) разгром армии П.Н. Врангеля в Крыму	4) Александр Невский
	5) А.Д. Меншиков
	6) М.В. Фрунзе

Запишите в таблицу выбранные цифры под соответствующими буквами.

Ответ:

А	Б	В	Г

10 Прочтите отрывок из воспоминаний и укажите фамилию автора.

«Я видел не только бесполезность, но и вред совмещения постов, и я даже ссылался: "Представьте моё положение, я критиковал Сталина за совмещение в одном лице двух таких ответственных постов в государстве и в партии, а теперь сам…" Выношу этот вопрос на суд историков. Сказалась моя слабость, а может быть, подтачивал меня внутренний червячок, ослабляя моё сопротивление. Ещё до того, как я стал Председателем Совета Министров СССР, Булганин внёс предложение назначить меня как первого секретаря ЦК КПСС Главнокомандующим вооружёнными силами. Тем более что в Президиуме ЦК военные вопросы, армия, вооружение относились к моей епархии. Это произошло без публикации в печати и было решено сугубо внутренним образом, на случай войны. Внутри вооружённых сил об этом известили высший командный состав».

Ответ: _____.

© 2016 Федеральная служба по надзору в сфере образования и науки Российской Федерации

11 Заполните пустые ячейки таблицы, используя представленные в приведённом ниже списке данные: для каждой ячейки, обозначенной буквой, выберите номер нужного элемента.

Событие	**Месяц, год**	**Участник(-и)**
Операция «Багратион»	_____ (А)	И.Х. Баграмян, И.Д. Черняховский
Сталинградская битва	_____ (Б)	_____ (В)
_____ (Г)	Июнь 1944 г.	Дуайт Эйзенхауэр Бернард Монтгомери
Московская битва	_____ (Д)	_____ (Е)

Пропущенные элементы:

1) М.А. Егоров, М.В. Кантария
2) сентябрь 1941 г. – апрель 1942 г.
3) Я.Ф. Павлов
4) капитуляция группировки итало-немецких войск в Северной Африке
5) открытие Второго фронта во Франции
6) июнь – август 1944 г.
7) июль 1942 г. – февраль 1943 г.
8) И.В. Панфилов
9) май 1942 г.

Запишите в таблицу выбранные цифры под соответствующими буквами.

Ответ:

А	Б	В	Г	Д	Е

© 2016 Федеральная служба по надзору в сфере образования и науки Российской Федерации

12 Прочтите отрывок из телеграммы военачальника.

«Все отлично сознавали, что при создавшейся обстановке и при фактическом руководстве и направлении внутренней политики безответственными общественными организациями, а также громадного разлагающего влияния этих организаций на массу армии последнюю воссоздать не удастся, а наоборот, армия как таковая должна развалиться через два-три месяца. И тогда Россия должна будет заключить позорный сепаратный мир, последствия которого были бы для России ужасны. Правительство принимало полумеры, которые, ничего не поправляя, лишь затягивали агонию, и, спасая революцию, не спасало Россию. Между тем завоевания революции можно было спасти лишь путём спасения России, а для этого прежде всего необходимо создать действительную сильную власть и оздоровить тыл. Генерал Корнилов предъявил ряд требований, проведение коих в жизнь затягивалось. При таких условиях генерал Корнилов, не преследуя никаких личных честолюбивых замыслов и опираясь на ясно выраженное сознание всей здоровой части общества и армии, требовавшее скорейшего создания крепкой власти для спасения Родины, а с ней и завоеваний революции, считал необходимыми более решительные меры, кои обеспечили бы водворение порядка в стране…»

Используя отрывок и знания по истории, выберите в приведённом списке три верных суждения.

Запишите в таблицу **цифры**, под которыми они указаны.

1) Описанные в телеграмме события произошли в 1916 г.
2) Правительство, о котором идёт речь в телеграмме, называлось СНК.
3) Автор телеграммы – сторонник продолжения войны с Германией.
4) Автор телеграммы поддерживает действия генерала Корнилова.
5) Большевики поддерживали действия генерала Корнилова.
6) «Решительные меры» генерала Корнилова, которые указаны в телеграмме, не были осуществлены.

Ответ:

© 2016 Федеральная служба по надзору в сфере образования и науки Российской Федерации

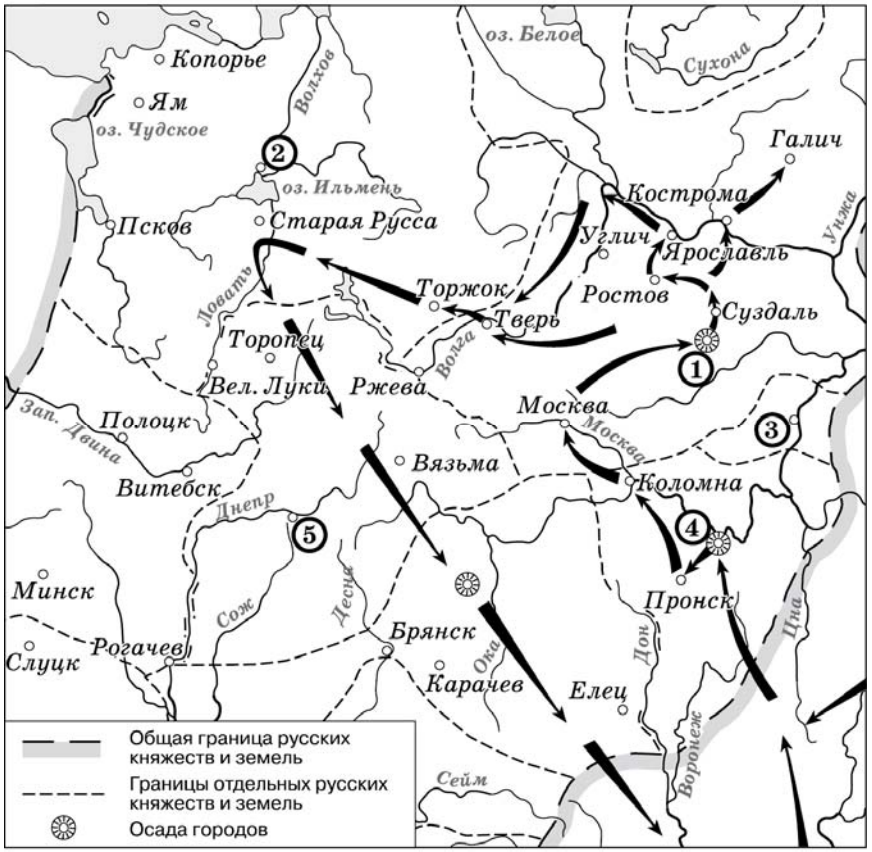

Рассмотрите схему и выполните задания 13–16.

13 Напишите имя военачальника, осуществившего поход, обозначенный на схеме стрелками.

Ответ: _____.

14 Напишите название города, обозначенного на схеме цифрой «1».

Ответ: _____.

© 2016 Федеральная служба по надзору в сфере образования и науки Российской Федерации

15 Укажите название города, обозначенного на карте цифрой, где в период данного похода существовала республиканская форма правления.

Ответ: _____.

16 Какие суждения, относящиеся к событиям, обозначенным на схеме, являются верными? Выберите три суждения из шести предложенных. Запишите в таблицу **цифры**, под которыми они указаны.

1) Завоеватели вторглись в пределы Руси в зимний период.
2) Ни один из городов, захваченных завоевателями, не выдержал осады более одной недели.
3) Поход, обозначенный на схеме стрелками, длился около трёх лет.
4) Одним из последствий событий, обозначенных на схеме, было начало раздробленности Древнерусского государства.
5) В результате событий, обозначенных на схеме, русские земли попали в зависимость.
6) Военачальник, поход которого обозначен на схеме, является основателем государства.

Ответ: | | | |

17 Установите соответствие между памятниками культуры и их краткими характеристиками: к каждой позиции первого столбца подберите соответствующую позицию из второго столбца.

ПАМЯТНИКИ КУЛЬТУРЫ	ХАРАКТЕРИСТИКИ
А) «Слово о полку Игореве»	1) Автор – И.Е. Репин.
Б) «Домострой»	2) Произведение было написано в период руководства СССР Л.И. Брежнева.
В) картина «Боярыня Морозова»	3) Автор – священник Сильвестр.
Г) роман «Тихий дон»	4) Описываемые события произошли в XII в.
	5) Автору была присуждена Нобелевская премия.
	6) Сюжет иллюстрирует события церковного раскола.

Запишите в таблицу выбранные цифры под соответствующими буквами.

Ответ:

А	Б	В	Г

© 2016 Федеральная служба по надзору в сфере образования и науки Российской Федерации

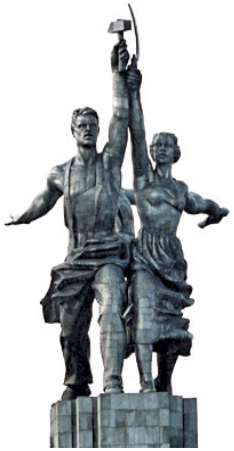

Рассмотрите изображение и выполните задания 18, 19.

18 Какие суждения о скульптуре, изображённой на фотографии, являются верными? Выберите два суждения из пяти предложенных. Запишите в таблицу **цифры**, под которыми они указаны.

1) Скульптура была создана в период после Великой Отечественной войны.
2) В настоящее время скульптура находится в г. Санкт-Петербурге.
3) На скульптуре показаны орудия труда, изображавшиеся на гербе СССР.
4) Автором скульптуры является П.К. Клодт.
5) Скульптура символизировала единство рабочего класса и крестьянства.

Ответ: | | |

© 2016 Федеральная служба по надзору в сфере образования и науки Российской Федерации

19 Какое из зданий, представленных ниже, было построено в годы руководства страной того же государственного деятеля, при котором была создана данная скульптура? В ответе запишите цифру, под которой указано это здание.

1)
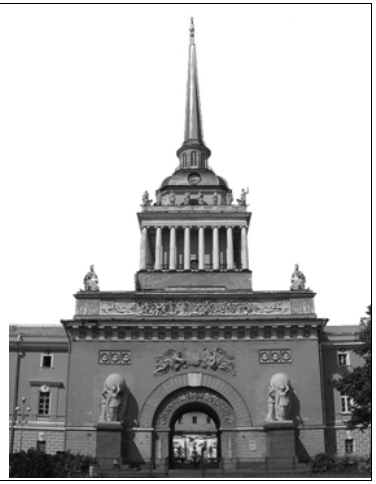

2)
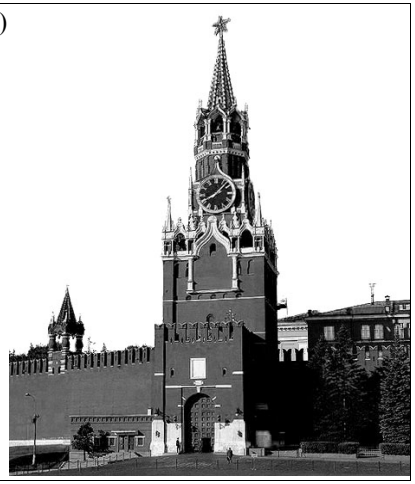

3)
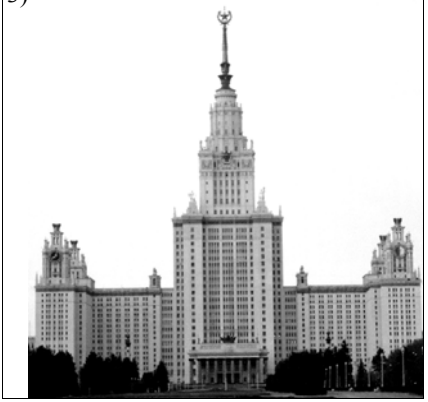

4)
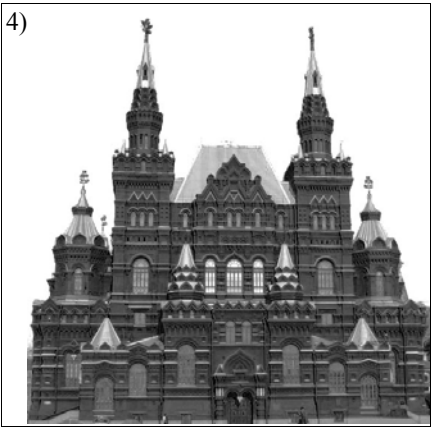

Ответ: |

Не забудьте перенести все ответы в бланк ответов № 1 в соответствии с инструкцией по выполнению работы.

© 2016 Федеральная служба по надзору в сфере образования и науки Российской Федерации

Часть 2

Для записи ответов на задания этой части (20–25) используйте БЛАНК ОТВЕТОВ № 2. Запишите сначала номер задания (20, 21 и т. д.), а затем развёрнутый ответ на него. Ответы записывайте чётко и разборчиво.

Прочтите отрывок из исторического источника и кратко ответьте на вопросы 20–22. Ответы предполагают использование информации из источника, а также применение исторических знаний по курсу истории соответствующего периода.

Из резолюции XIX Всесоюзной партийной конференции

«XIX Всесоюзная партийная конференция… констатирует: выработанный партией на апрельском Пленуме ЦК и XXVII съезде партии стратегический курс на всестороннее и революционное обновление советского общества и ускорение его социально-экономического развития неуклонно претворяется в жизнь. Приостановлено сползание страны к экономическому и социально-политическому кризису…

Начался процесс оздоровления экономики страны, её поворот к удовлетворению насущных потребностей людей. Набирают силу новые методы хозяйствования. В соответствии с Законом о государственном предприятии (объединении) идёт перевод объединений и предприятий на хозрасчёт и самоокупаемость. Разработан, широко обсуждён и принят Закон о кооперации. Входят в жизнь новые, прогрессивные формы внутрипроизводственных трудовых отношений на основе подряда и аренды, а также индивидуальная трудовая деятельность. Идёт перестройка организационных структур управления, направленная на создание благоприятных условий для эффективного хозяйствования первичных звеньев экономики.

Развёрнутая по инициативе партии работа позволила возобновить рост реальных доходов трудящихся. Реализуются практические меры по увеличению производства продуктов питания и предметов потребления, расширению жилищного строительства. Осуществляются реформы образования и здравоохранения. Духовная жизнь становится мощным фактором прогресса страны. Значительная работа проведена по переосмыслению современных реальностей мирового развития, обновлению и приданию динамизма внешней политике. Таким образом, перестройка всё глубже входит в жизнь советского общества, оказывает на него всё возрастающее преобразующее воздействие».

20 Укажите десятилетие, в рамках которого происходили события, упомянутые в резолюции. Укажите фамилию политического деятеля, являвшегося руководителем страны в период, когда происходили эти события. Укажите название периода истории СССР, когда этот политический деятель был руководителем страны.

21 Какие направления внутренней политики КПСС и государства названы в резолюции? Укажите любые три направления.

© 2016 Федеральная служба по надзору в сфере образования и науки Российской Федерации

22 Каков итог реализации рассматриваемого стратегического курса партии? Привлекая исторические знания, укажите не менее двух причин, приведших к такому итогу.

---

23 Многие города Древней Руси возникали на берегах рек. Объясните, в чём состояли преимущества такого расположения города (приведите три объяснения).

24 В исторической науке существуют дискуссионные проблемы, по которым высказываются различные, часто противоречивые точки зрения. Ниже приведена одна из спорных точек зрения, существующих в исторической науке.

«Россия в XVII в. находилась в состоянии изоляции от экономических, военных и культурных достижений стран Западной Европы».

Используя исторические знания, приведите два аргумента, которыми можно подтвердить данную точку зрения, и два аргумента, которыми можно опровергнуть её. При изложении аргументов обязательно используйте исторические факты.

Ответ запишите в следующем виде.

Аргументы в подтверждение:
1) …
2) …

Аргументы в опровержение:
1) …
2) …

25 Вам необходимо написать историческое сочинение об <u>ОДНОМ</u> из периодов истории России:

1) 1019–1054 гг.; 2) 1725–1762 гг.; 3) 1917–1922 гг.

В сочинении необходимо:
– указать не менее двух событий (явлений, процессов), относящихся к данному периоду истории;
– назвать две исторические личности, деятельность которых связана с указанными событиями (явлениями, процессами), и, используя знание исторических фактов, охарактеризовать роль этих личностей в событиях (явлениях, процессах) данного периода истории России;
– указать не менее двух причинно-следственных связей, существовавших между событиями (явлениями, процессами) в рамках данного периода истории.

Используя знание исторических фактов и (или) мнений историков, дайте одну историческую оценку значимости данного периода для истории России.

В ходе изложения необходимо использовать исторические термины, понятия, относящиеся к данному периоду.

© 2016 Федеральная служба по надзору в сфере образования и науки Российской Федерации

Система оценивания экзаменационной работы по истории

Часть 1

Задание с кратким ответом считается выполненным верно, если правильно указаны требуемое слово (словосочетание), цифра или последовательность цифр.

Полный правильный ответ на каждое из заданий 1, 3, 4, 8, 10, 13–15, 18, 19 оценивается 1 баллом; неполный, неверный ответ или его отсутствие – 0 баллов.

Полный правильный ответ на каждое из заданий 2, 5–7, 9, 12, 16, 17 оценивается 2 баллами; если допущена одна ошибка – 1 баллом; если допущено две и более ошибки или ответ отсутствует – 0 баллов.

Полный правильный ответ на задание 11 оценивается 3 баллами; если допущена одна ошибка – 2 баллами; допущено две-три ошибки – 1 баллом; допущено четыре и более ошибки или ответ отсутствует – 0 баллов.

№ задания	Ответ
1	321
2	2643
3	4
4	земщина
5	5314
6	3625
7	246
8	453
9	4356
10	Хрущёв; Хрущев
11	673528
12	346
13	Батый
14	Владимир
15	Новгород
16	156
17	4365
18	35
19	3

© 2016 Федеральная служба по надзору в сфере образования и науки Российской Федерации

Часть 2

Критерии оценивания заданий с развёрнутым ответом

Из резолюции XIX Всесоюзной партийной конференции

«XIX Всесоюзная партийная конференция… констатирует: выработанный партией на апрельском Пленуме ЦК и XXVII съезде партии стратегический курс на всестороннее и революционное обновление советского общества и ускорение его социально-экономического развития неуклонно претворяется в жизнь. Приостановлено сползание страны к экономическому и социально-политическому кризису…

Начался процесс оздоровления экономики страны, её поворот к удовлетворению насущных потребностей людей. Набирают силу новые методы хозяйствования. В соответствии с Законом о государственном предприятии (объединении) идёт перевод объединений и предприятий на хозрасчёт и самоокупаемость. Разработан, широко обсуждён и принят Закон о кооперации. Входят в жизнь новые, прогрессивные формы внутрипроизводственных трудовых отношений на основе подряда и аренды, а также индивидуальная трудовая деятельность. Идёт перестройка организационных структур управления, направленная на создание благоприятных условий для эффективного хозяйствования первичных звеньев экономики.

Развёрнутая по инициативе партии работа позволила возобновить рост реальных доходов трудящихся. Реализуются практические меры по увеличению производства продуктов питания и предметов потребления, расширению жилищного строительства. Осуществляются реформы образования и здравоохранения. Духовная жизнь становится мощным фактором прогресса страны. Значительная работа проведена по переосмыслению современных реальностей мирового развития, обновлению и приданию динамизма внешней политике. Таким образом, перестройка всё глубже входит в жизнь советского общества, оказывает на него всё возрастающее преобразующее воздействие».

© 2016 Федеральная служба по надзору в сфере образования и науки Российской Федерации

20 Укажите десятилетие, в рамках которого происходили события, упомянутые в резолюции. Укажите фамилию политического деятеля, являвшегося руководителем страны в период, когда происходили эти события. Укажите название периода истории СССР, когда этот политический деятель был руководителем страны.

Содержание верного ответа и указания по оцениванию (допускаются иные формулировки ответа, не искажающие его смысла)	**Баллы**
Правильный ответ должен содержать следующие элементы: 1) десятилетие – 1980-е гг.; 2) руководитель страны – М.С. Горбачёв; 3) название периода – «перестройка»	
Правильно указаны десятилетие, руководитель страны, название периода	2
Правильно указаны любые два элемента	1
Правильно указан один любой элемент. ИЛИ Ответ неправильный	0
Максимальный балл	*2*

21 Какие направления внутренней политики КПСС и государства названы в резолюции? Укажите любые три направления.

Содержание верного ответа и указания по оцениванию (допускаются иные формулировки ответа, не искажающие его смысла)	**Баллы**
Могут быть указаны следующие направления: 1) введение эффективных методов хозяйствования; 2) повышение реальных доходов трудящихся; 3) увеличение производства потребительских товаров; 4) расширение жилищного строительства; 5) реформы образования и здравоохранения. Могут быть указаны другие направления	
Правильно указаны три направления	2
Правильно указаны два направления	1
Правильно указано одно направление. ИЛИ Ответ неправильный	0
Максимальный балл	*2*

© 2016 Федеральная служба по надзору в сфере образования и науки Российской Федерации

22 Каков итог реализации рассматриваемого стратегического курса партии? Привлекая исторические знания, укажите не менее двух причин, приведших к такому итогу.

Содержание верного ответа и указания по оцениванию (допускаются иные формулировки ответа, не искажающие его смысла)	**Баллы**
Правильный ответ должен содержать следующие элементы: 1) итог, например: – неудача в преодолении кризиса; – распад СССР; 2) причины, например: – ограниченность возможностей реформирования командной модели экономики; – политические разногласия в обществе; – сепаратизм союзных республик. Итог может быть сформулирован иначе. Могут быть указаны другие причины	
Правильно сформулирован итог, указаны две причины	2
Правильно сформулирован итог, указана одна причина	1
Правильно сформулирован только итог. ИЛИ Правильно указаны одна-две причины. ИЛИ Ответ неправильный	0
Максимальный балл	*2*

23 Многие города Древней Руси возникали на берегах рек. Объясните, в чём состояли преимущества такого расположения города (приведите три объяснения).

Содержание верного ответа и указания по оцениванию (допускаются иные формулировки ответа, не искажающие его смысла)	**Баллы**
Могут быть приведены следующие объяснения: 1) расположение города на берегу реки облегчало его торговые связи, поскольку в Древней Руси водные пути зачастую были более удобными, чем сухопутные; 2) расположение на берегу (особенно высоком) реки делало город менее уязвимым для врагов в случае штурма; 3) город, расположенный на берегу реки, имел больше шансов успешно справиться с пожарами, поскольку большинство построек в Древней Руси были деревянными. Могут быть приведены другие объяснения	
Правильно приведены три объяснения	3
Правильно приведены два объяснения	2
Правильно приведено одно объяснение	1
Приведены рассуждения общего характера, не соответствующие требованию задания. ИЛИ Ответ неправильный	0
Максимальный балл	*3*

© 2016 Федеральная служба по надзору в сфере образования и науки Российской Федерации

24 В исторической науке существуют дискуссионные проблемы, по которым высказываются различные, часто противоречивые точки зрения. Ниже приведена одна из спорных точек зрения, существующих в исторической науке.

«Россия в XVII в. находилась в состоянии изоляции от экономических, военных и культурных достижений стран Западной Европы».

Используя исторические знания, приведите два аргумента, которыми можно подтвердить данную точку зрения, и два аргумента, которыми можно опровергнуть её. При изложении аргументов обязательно используйте исторические факты.

Ответ запишите в следующем виде.

Аргументы в подтверждение:
1) …
2) …

Аргументы в опровержение:
1) …
2) …

Содержание верного ответа и указания по оцениванию (допускаются иные формулировки ответа, не искажающие его смысла)	**Баллы**
Правильный ответ должен содержать <u>аргументы</u>: 1) <u>в подтверждение</u>, например: – в XVII в. в Архангельск приходило значительно меньше кораблей, чем в большинство европейских портов. Такая ситуация во многом была обусловлена краткосрочностью навигации. Это свидетельствует о том, что внешние контакты России были несравнимо слабее, чем контакты между странами Запада; – активность московской дипломатии была значительно ниже, чем внешнеполитическая активность большинства европейских стран; – до 1710-х гг. Россия не смогла освоить производство современного вооружения, которым владели страны Запада (оружие покупали за границей). Это свидетельствует об отсутствии тесных контактов с Западом, предполагающих заимствование производственных технологий; 2) <u>в опровержение</u>, например: – крупные мануфактуры основывались иностранцами, что свидетельствует о заимствовании Россией передового опыта западноевропейских стран; – началась «военная революция»: появились солдатские, драгунские и рейтарские полки, созданные по европейскому образцу;	

© 2016 Федеральная служба по надзору в сфере образования и науки Российской Федерации

– в Немецкой слободе служили офицеры-иностранцы; – происходило «обмирщение культуры»: кризис средневекового сознания; появлялись новые – светские – сюжеты, темы и образы в литературе и искусстве. Названные процессы происходили во многом под влиянием западной культуры. Могут быть приведены другие аргументы	
Приведены два аргумента в подтверждение и два в опровержение оценки	4
Приведены два аргумента в подтверждение и один в опровержение оценки. ИЛИ Приведены один аргумент в подтверждение и два в опровержение оценки	3
Приведены один аргумент в подтверждение и один в опровержение оценки	2
Приведены только два аргумента в подтверждение оценки. ИЛИ Приведены только два аргумента в опровержение оценки	1
Приведён только один любой аргумент. ИЛИ Приведены только факты, иллюстрирующие события (явления, процессы), связанные с данной точкой зрения, но не являющиеся аргументами. ИЛИ Приведены рассуждения общего характера, не соответствующие требованию задания. ИЛИ Ответ неправильный	0
Максимальный балл	*4*

© 2016 Федеральная служба по надзору в сфере образования и науки Российской Федерации

25 Вам необходимо написать историческое сочинение об ОДНОМ из периодов истории России:

1) 1019–1054 гг.; 2) 1725–1762 гг.; 3) 1917–1922 гг.

В сочинении необходимо:

– указать не менее двух событий (явлений, процессов), относящихся к данному периоду истории;

– назвать две исторические личности, деятельность которых связана с указанными событиями (явлениями, процессами), и, используя знание исторических фактов, охарактеризовать роль этих личностей в событиях (явлениях, процессах) данного периода истории России;

– указать не менее двух причинно-следственных связей, существовавших между событиями (явлениями, процессами) в рамках данного периода истории.

Используя знание исторических фактов и (или) мнений историков, дайте одну историческую оценку значимости данного периода для истории России.

В ходе изложения необходимо использовать исторические термины, понятия, относящиеся к данному периоду.

В случае, когда исторические события (явления, процессы) не указаны или все указанные исторические события (явления, процессы) не относятся к выбранному периоду, ответ оценивается **0 баллов** (по каждому из критериев К1–К7 выставляется 0 баллов).

	Критерии оценивания	Баллы
К1	**Указание событий (явлений, процессов)**	**2**
	Правильно указаны два события (явления, процесса)	2
	Правильно указано одно событие (явление, процесс)	1
	События (явления, процессы) не указаны или указаны неверно	0
К2	**Исторические личности и их роль в данный период истории России**	**2**
	Правильно указаны две исторические личности, правильно указана роль этих личностей в событиях (явлениях, процессах) данного периода истории России	2
	Правильно указаны одна-две исторические личности, правильно указана роль только одной личности в событиях (явлениях, процессах) данного периода истории России	1
	Правильно указаны одна-две исторические личности, их роль в событиях (явлениях, процессах) данного периода истории России указана неправильно. ИЛИ Правильно указаны одна-две исторические личности, их роль в событиях (явлениях, процессах) данного периода истории России не указана. ИЛИ Исторические личности указаны неверно.	0

© 2016 Федеральная служба по надзору в сфере образования и науки Российской Федерации

	ИЛИ Исторические личности не указаны	
К3	**Причинно-следственные связи**	**2**
	Правильно указаны две причинно-следственные связи, существовавшие между событиями (явлениями, процессами)	2
	Правильно указана одна причинно-следственная связь, существовавшая между событиями (явлениями, процессами)	1
	Причинно-следственные связи указаны неверно. ИЛИ Причинно-следственные связи не указаны	0
К4	**Историческая оценка событий**	**1**
	Дана историческая оценка значимости периода с опорой на исторические факты и (или) мнения историков	1
	Историческая оценка сформулирована в общей форме или на уровне обыденных представлений, без привлечения исторических фактов и (или) мнений историков. ИЛИ Историческая оценка не дана	0
К5	**Использование исторических терминов, понятий**	**1**
	При изложении корректно использованы исторические термины, понятия	1
	При изложении допущено некорректное использование исторических терминов, понятий. ИЛИ Исторические термины, понятия не использованы	0
К6	**Наличие фактических ошибок.** ***1 или 2 балла по критерию К6 может быть выставлено только в случае, если по критериям К1–К4 выставлено не менее 4 баллов.*** ***При оценивании по критерию К6 не засчитываются ошибки, учтённые при выставлении баллов по критериям К1–К5***	**2**
	В историческом сочинении отсутствуют фактические ошибки	2
	Допущена одна фактическая ошибка	1
	Допущены две или более фактические ошибки	0
К7	**Форма изложения.** ***1 балл по критерию К7 может быть выставлен только в случае, если по критериям К1–К4 выставлено в сумме не менее 4 баллов***	**1**
	Ответ представлен в виде исторического сочинения (последовательное, связное изложение материала)	1
	Ответ представлен в виде отдельных отрывочных положений	0
	Максимальный балл	***11***

© 2016 Федеральная служба по надзору в сфере образования и науки Российской Федерации

В соответствии с Порядком проведения государственной итоговой аттестации по образовательным программам среднего общего образования (приказ Минобрнауки России от 26.12.2013 № 1400 зарегистрирован Минюстом России 03.02.2014 № 31205)

«61. По результатам первой и второй проверок эксперты независимо друг от друга выставляют баллы за каждый ответ на задания экзаменационной работы ЕГЭ с развёрнутым ответом…

62. В случае существенного расхождения в баллах, выставленных двумя экспертами, назначается третья проверка. Существенное расхождение в баллах определено в критериях оценивания по соответствующему учебному предмету.

Эксперту, осуществляющему третью проверку, предоставляется информация о баллах, выставленных экспертами, ранее проверявшими экзаменационную работу».

Если расхождение составляет 2 и более балла за выполнение любого из заданий 20–25, то третий эксперт проверяет только ответы на те задания (из заданий 20–25), которые вызвали столь существенное расхождение.

Если расхождение составляет 2 и более балла по любому из критериев К1, К2, К3 и К6 задания 25, то третий эксперт проверяет ответ только по тем критериям, которые вызвали столь существенное расхождение.

© 2016 Федеральная служба по надзору в сфере образования и науки Российской Федерации